Identité Séance 44

1. **Complète** la carte d'identité de chaque figure.

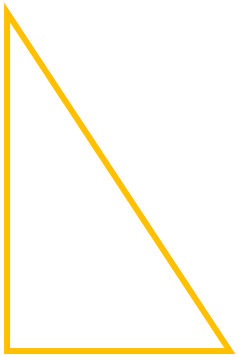	Nom : …… Propriétés : …… …… ……
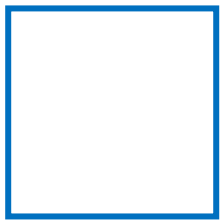	Nom : …… Propriétés : …… …… ……

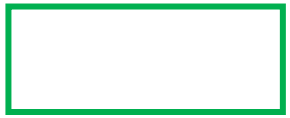	Nom : …… Propriétés : …… …… ……
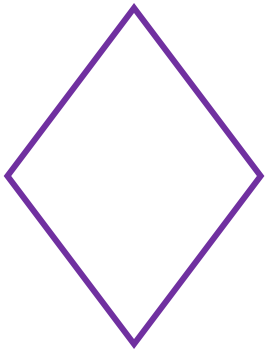	Nom : …… Propriétés : …… …… ……

Le carré est-il un rectangle ?

……

Quelle est la différence entre un losange et un carré ?

……